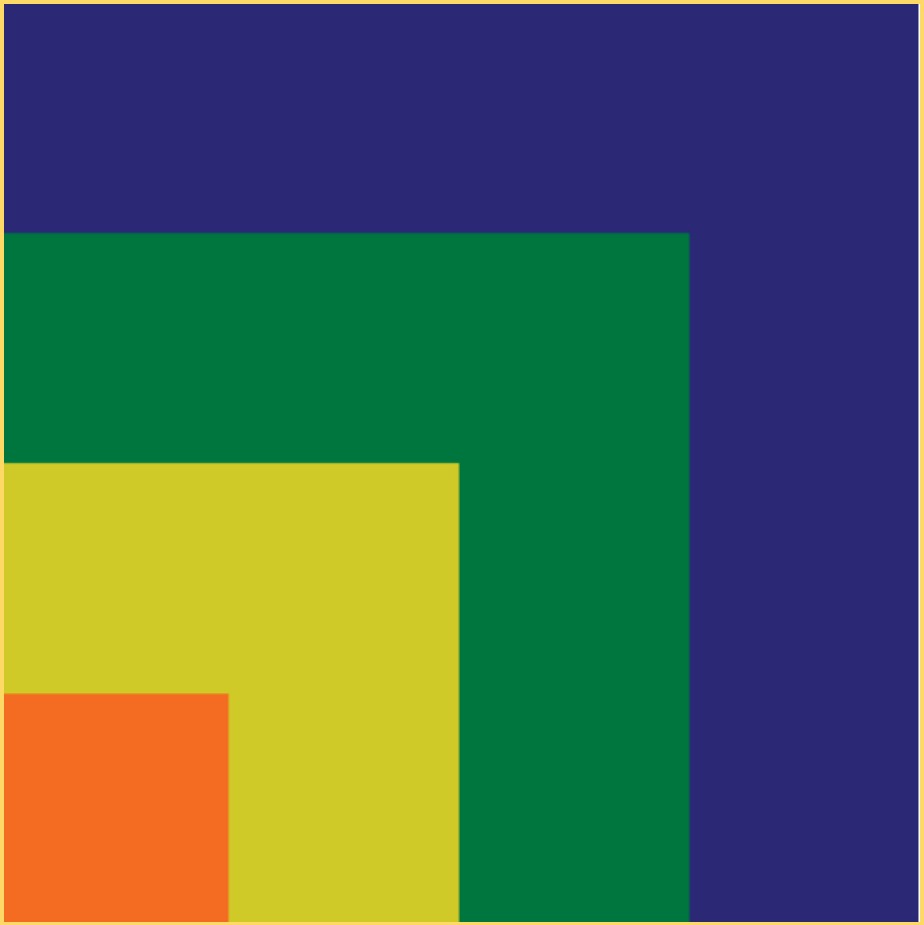

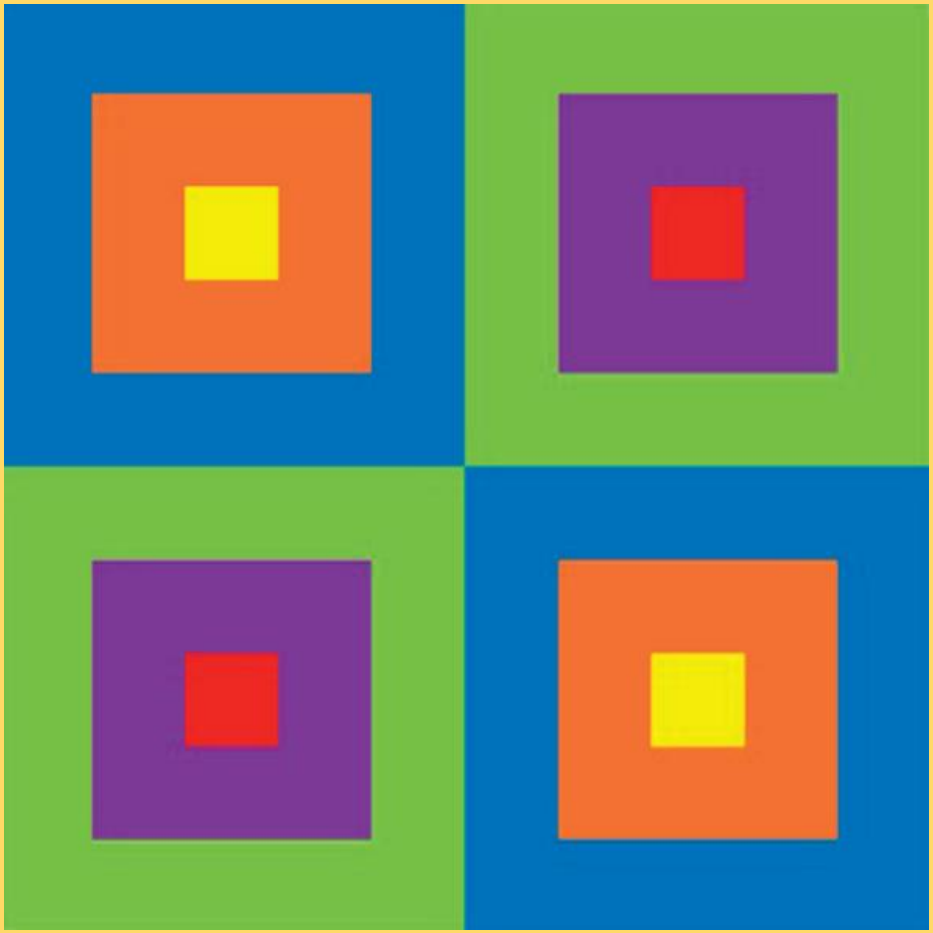

هر رنگ چه کسری از مربع بزرگ را تشکیل می‌دهد؟

اُمید ریاضی
math.omidedu.org

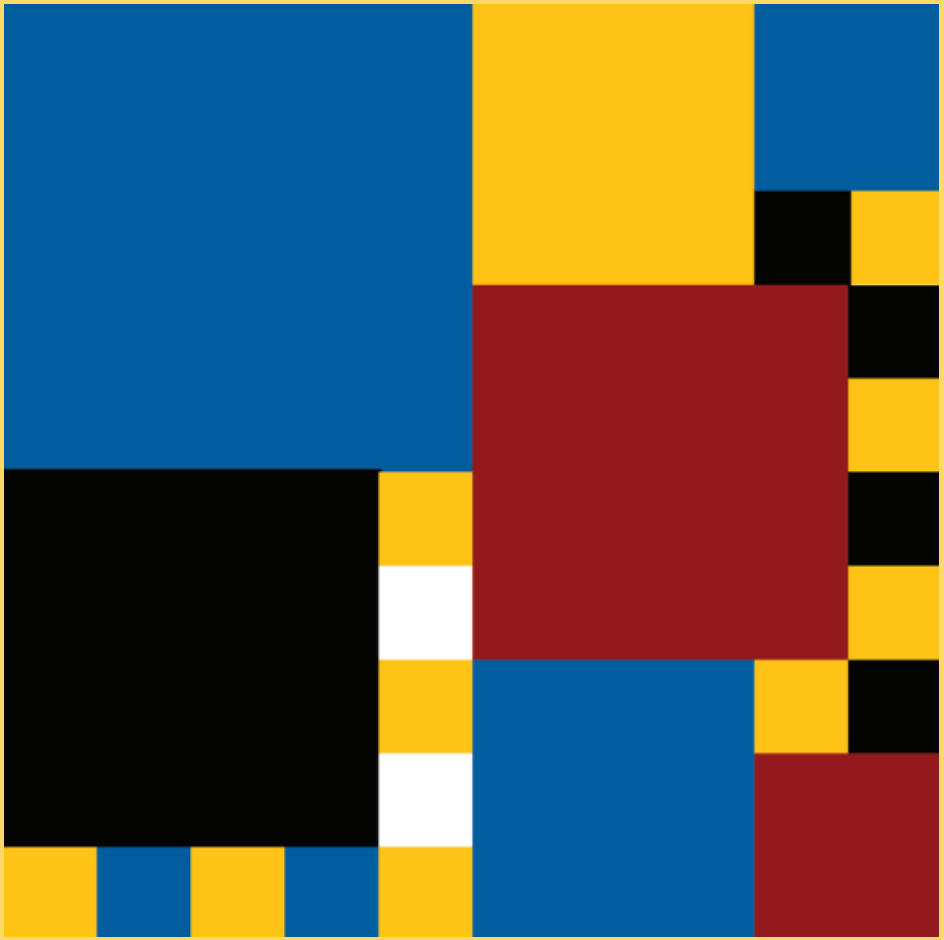

هر رنگ چه کسری از مربع بزرگ را تشکیل می‌دهد؟

اُمید ریاضی
math.omidedu.org

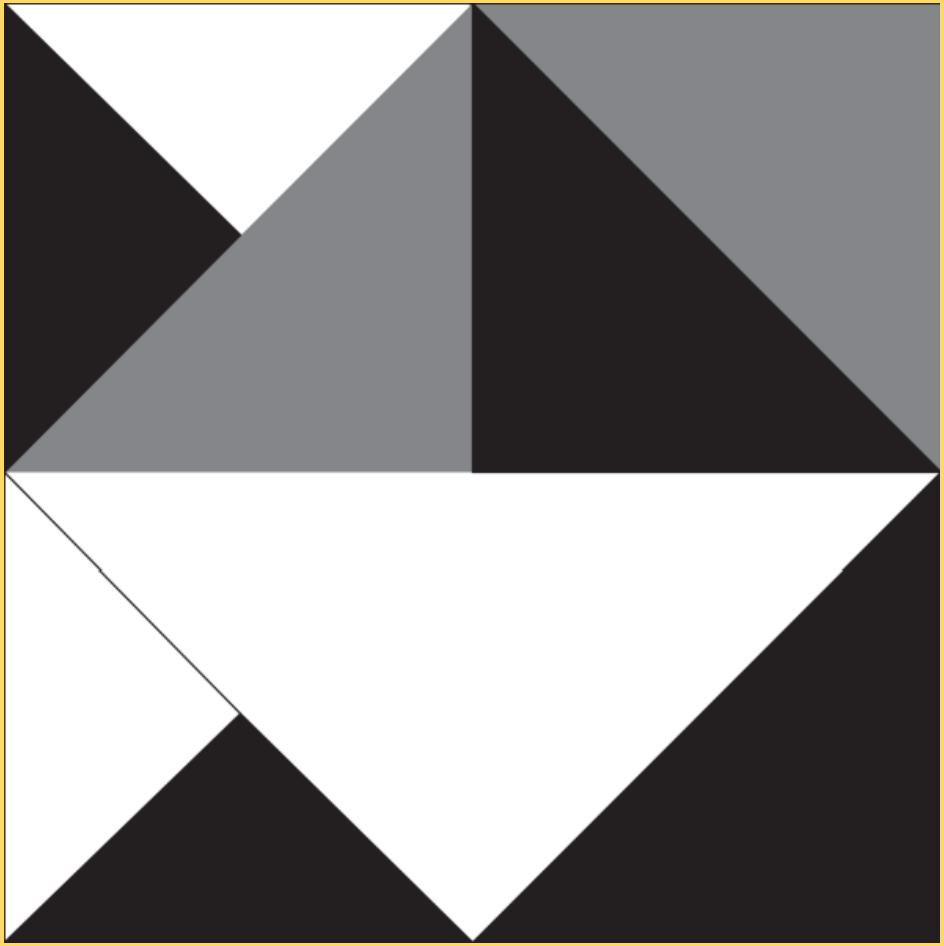

هر رنگ چه کسری از مربع بزرگ را تشکیل می‌دهد؟

اُمید ریاضی
math.omidedu.org

هر رنگ چه کسری از مربع بزرگ را تشکیل می‌دهد؟

اُمید ریاضی
math.omidedu.org